Dessine ce qui manque comme dans l'exemple:

5		5 + ... = 7
5		5 + ... = 9
5		5 + ... = 8
5		5 + ... = 10
5		5 + ... = 6