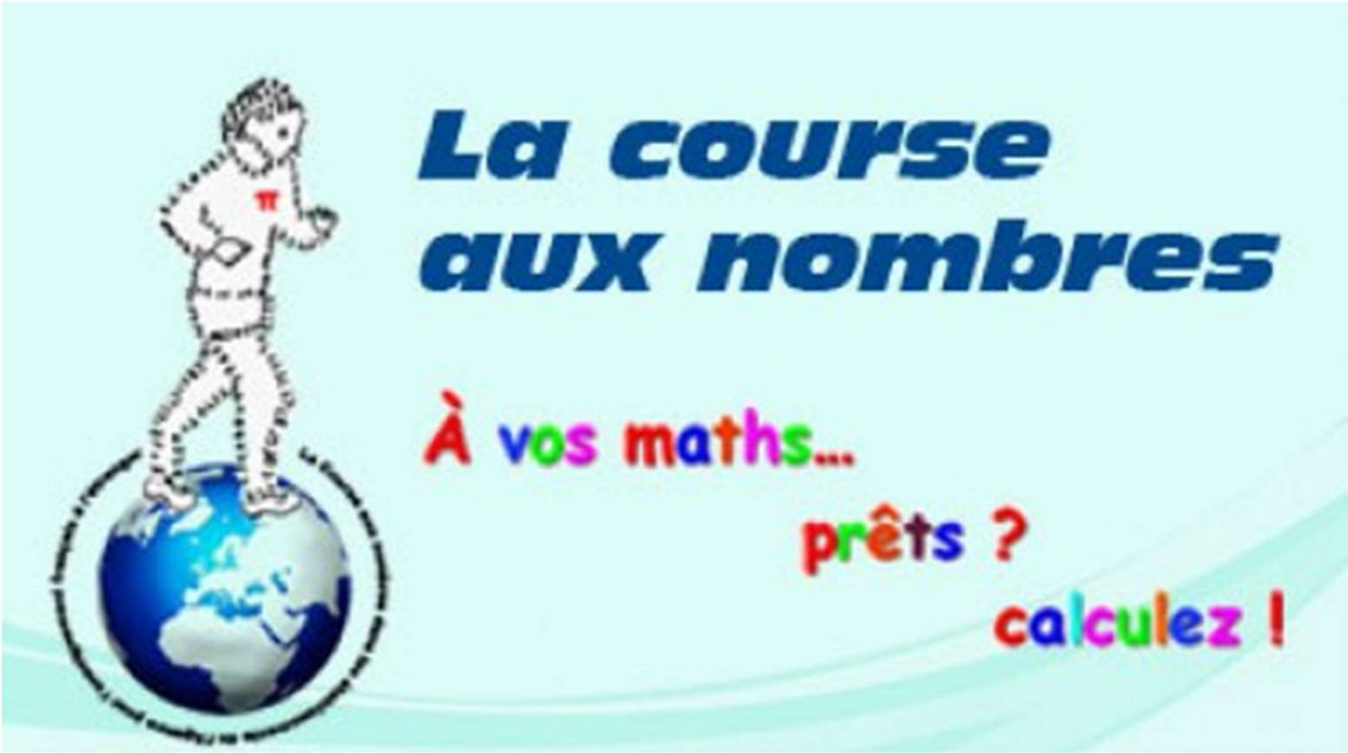

Une déclinaison départementale pour la moyenne section

ACADÉMIE
DE NORMANDIE
Liberté
Égalité
Fraternité

Direction des services départementaux
de l'éducation nationale
de la Manche

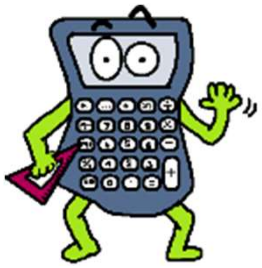

MATHS 50

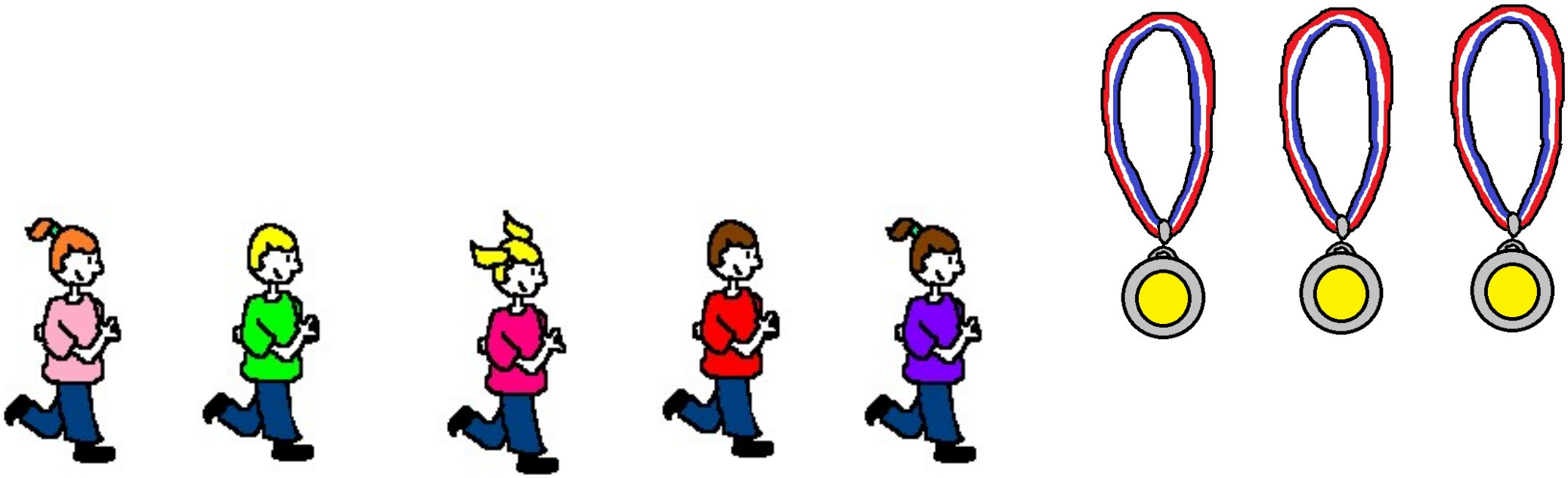

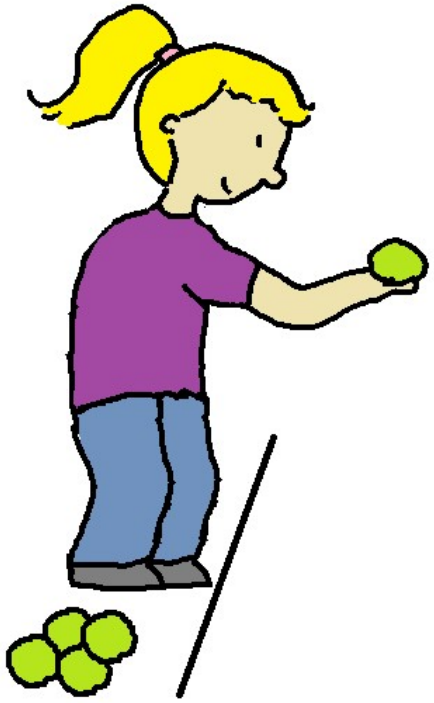

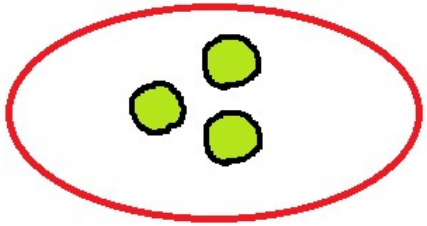

Combien de médailles manque-t-il pour récompenser chaque coureur ?

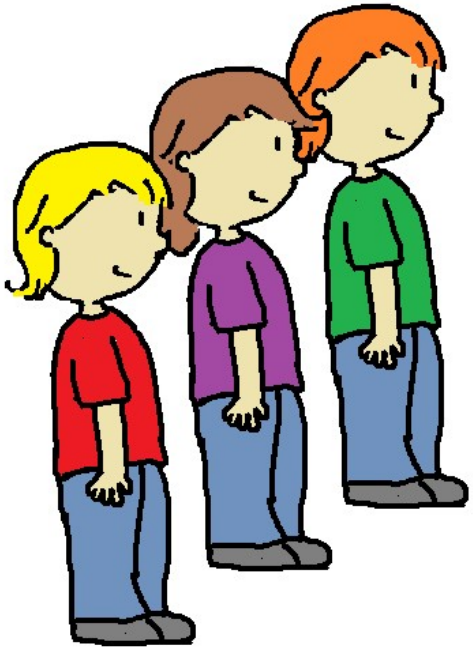

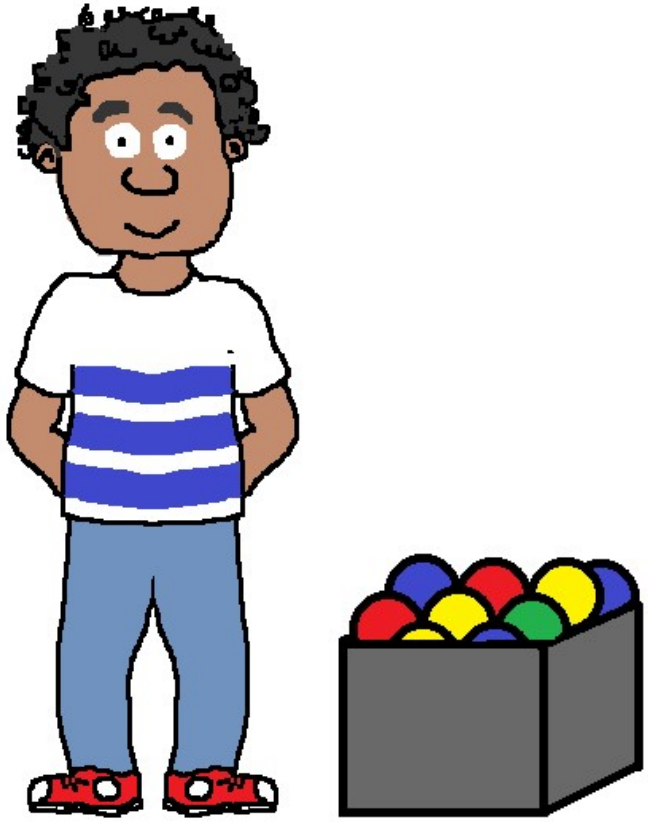

Camille lance encore 2 balles dans le cerceau.
Combien y a-t-il de balles maintenant dans le cerceau ?

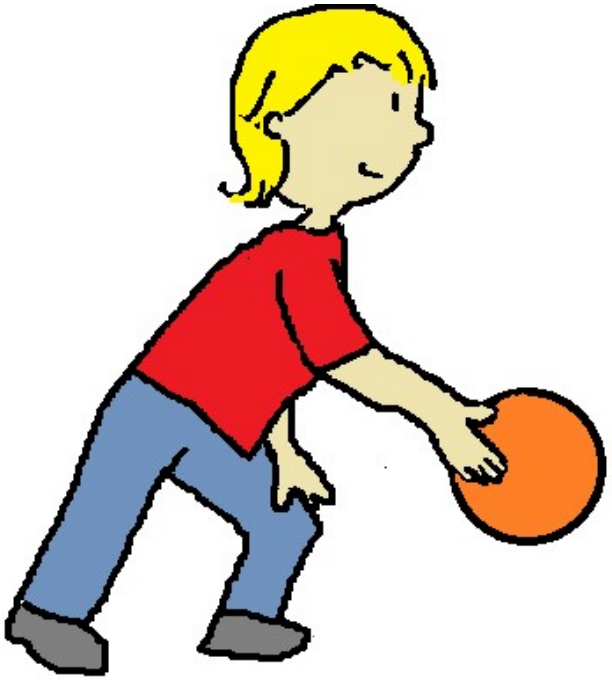

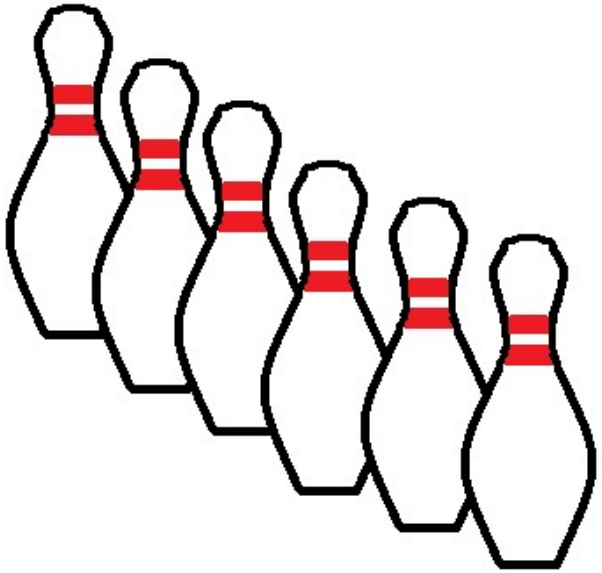

Les élèves veulent s’entraîner à lancer loin.
De combien de balles leur maitre a-t-il besoin si il veut donner 2 balles à chaque élève ?

Si Camille fait tomber 2 quilles au premier lancer.
Combien de quilles seront encore debout après son premier lancer ?