A la 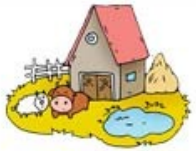 , il y a :

5 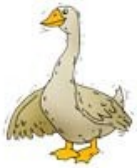 et 5 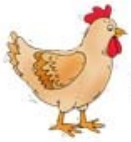 et encore 4 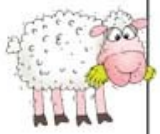

Combien y a-t-il d'animaux dans la ferme ?

dessine

calcule

$\square + \square + \square = \square$

écris

A la ferme, il y a animaux.

Un an d'école

A la 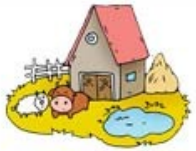 , il y a :

5 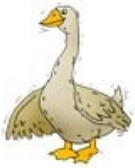 et 8 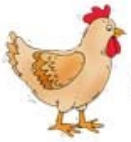 et encore 5 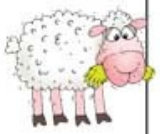

Combien y a-t-il d'animaux dans la ferme ?

dessine

calcule

$\square + \square + \square = \square$

écris

A la ferme, il y a animaux.

Un an d'école

A la 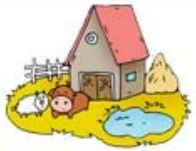 , il y a :

3 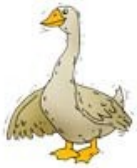 et 6 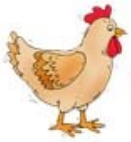 et encore 6 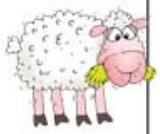

Combien y a-t-il d'animaux dans la ferme ?

dessine

calcule

☐ + ☐ + ☐ = ☐

écris

A la ferme, il y a animaux.

Un an d'école

A la 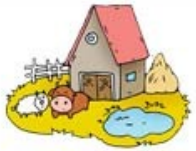 , il y a :

6 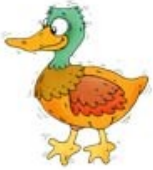 et 6 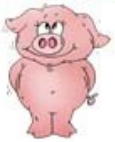 et encore 2 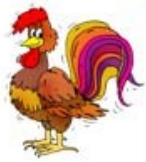

Combien y a-t-il d'animaux dans la ferme ?

dessine

calcule

☐ + ☐ + ☐ = ☐

écris

A la ferme, il y a animaux.

Un an d'école

A la 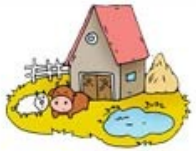 , il y a :

2 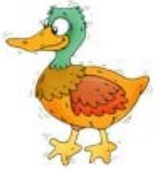 et 7 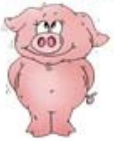 et encore 7 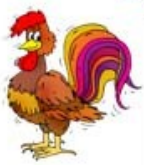

Combien y a-t-il d'animaux dans la ferme ?

dessine

calcule

$\square + \square + \square = \square$

écris

A la ferme, il y a animaux.

Un an d'école

A la 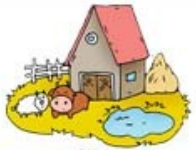 , il y a :

8 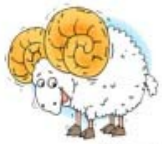 et 8 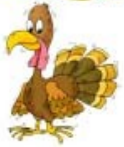 et encore 4 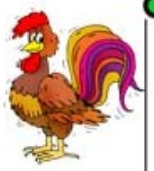

Combien y a-t-il d'animaux dans la ferme ?

dessine

calcule

$\square + \square + \square = \square$

écris

A la ferme, il y a animaux.

Un an d'école

A la 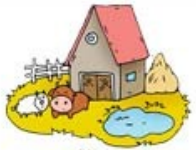 , il y a :

8 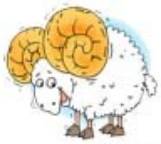 et 3 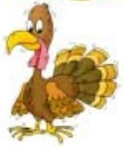 et encore 8 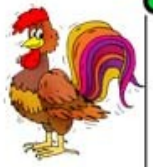

Combien y a-t-il d'animaux dans la ferme ?

dessine

calcule

$\square + \square + \square = \square$

écris

A la ferme, il y a animaux.

Un an d'école

A la 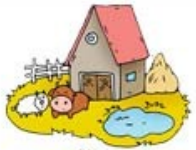 , il y a :

9 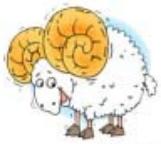 et 9 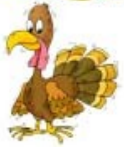 et encore 4 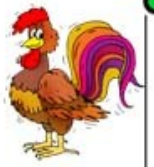

Combien y a-t-il d'animaux dans la ferme ?

dessine

calcule

$\square + \square + \square = \square$

écris

A la ferme, il y a animaux.

Un an d'école